1. SINIF BİLSEM ETKİNLİKLERİ - 4

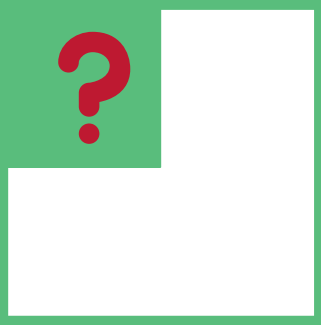

A) 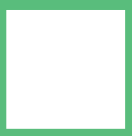

B) 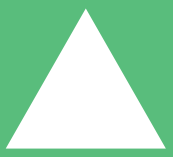

C) 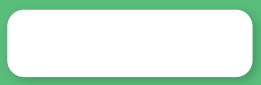

D) 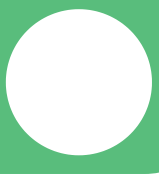

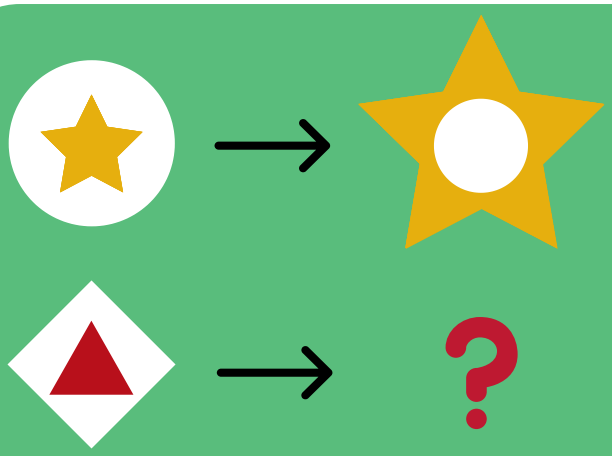

A) 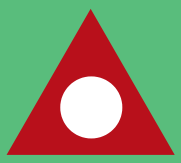

B) 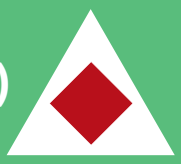

C) 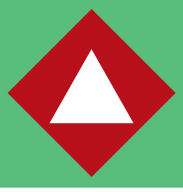

D) 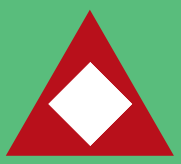

Yandaki şekillerden hangisi diğerlerinden farklıdır?

A) 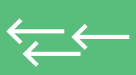

B) 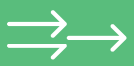

C) 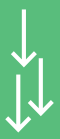

D) 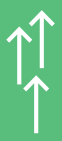

MENTALUP
EĞİTİCİ ZEKA OYUNU